Laboratorio 2 (SCILAB 4.1) - Rappresentazione di curve in $\mathbb{R}^2$ e $\mathbb{R}^3$ e di superfici in $\mathbb{R}^3$*

1.

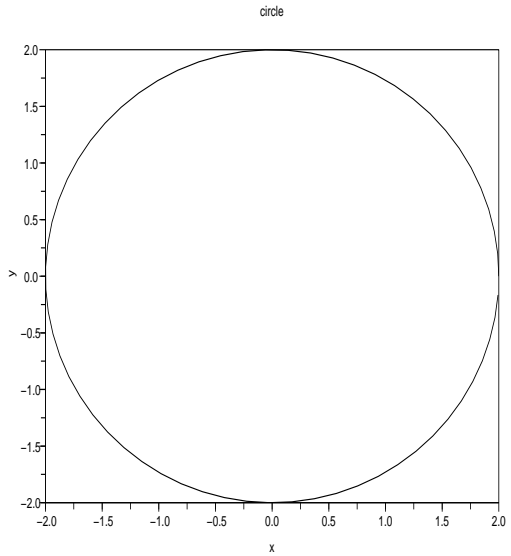

Disegnare una circonferenza di centro $O(0,0)$ e raggio $R = 2$.
   Soluzione: diamo i comandi
   –> t=[0:0.1:2*%pi];
   –> x=2*cos(t);
   –> y=2*sin(t);
   –> plot2d(x,y)
   –> xlabel('x')
   –> ylabel('y')
   –> title('circle')

2. Disegnare una circonferenza di centro $C(2,1)$ e raggio $R = 3$.

3. Disegnare un'ellisse centrata nell'origine e di semiasssi $a = 3$ e $b = 2$.

4. Disegnare un'ellisse centrata in $C(3,1)$ e di semiasssi $a = 2$ e $b = 1$.

5.

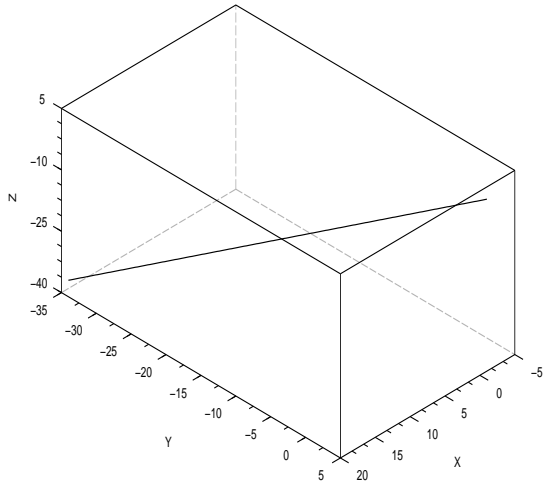

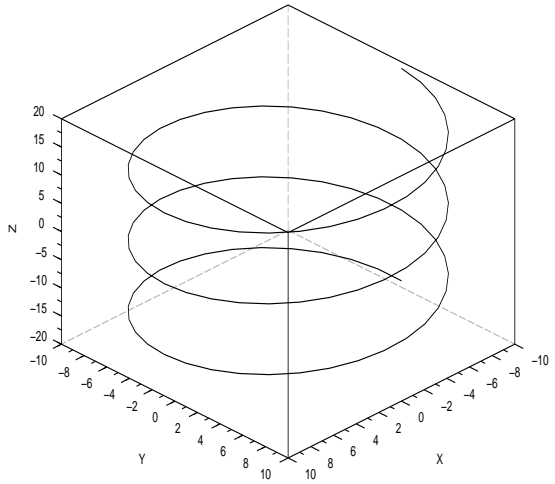

Disegnare il segmento di retta di equazione parametrico-vettoriale

$$\begin{bmatrix} x \\ y \\ z \end{bmatrix} = \begin{bmatrix} -1+t \\ 5-2t \\ 2-2t \end{bmatrix}, \quad 0 \le t \le 20.$$

   Soluzione: diamo i comandi
   –> t=[0:0.1:20];
   –> x=-1+t;
   –> y=5-2*t;
   –> z=2-2*t;
   –> param3d(x,y,z)

---

* Appunti scritti da Giuliano Benenti, email: giuliano.benenti@uninsubria.it, webpage: http://scienze-como.uninsubria.it/benenti/

6. Disegnare la circonferenza di centro $C(2,1,6)$, raggio $R=4$ e giacente nel piano $z-6=0$.

7. Disegnare la circonferenza di equazione cartesiana

$$\begin{cases} x=-4, \\ (y-5)^2+(z-2)^2=9. \end{cases}$$

8. Disegnare l'ellisse di centro $C(2,-2,3)$, giacente nel piano $y=-2$ e di semiassi $a=3$ (parallelo all'asse x) e $b=1$ (parallelo all'asse z).

9. Disegnare la parabola di equazione cartesiana

$$\begin{cases} y=x^2, \\ z+3=0. \end{cases}$$

10. Disegnare il tratto di elica circolare di equazione parametrico-vettoriale

$$\begin{bmatrix} x \\ y \\ z \end{bmatrix} = \begin{bmatrix} 10\cos t \\ 10\sin t \\ 2t \end{bmatrix}, \quad -3\pi \le t \le 3\pi.$$

Soluzione: diamo i comandi
–> t=linspace(-3*%pi,3*%pi,100);
–> x=10*cos(t);
–> y=10*sin(t);
–> z=2*t;
–> param3d(x,y,z)

11.

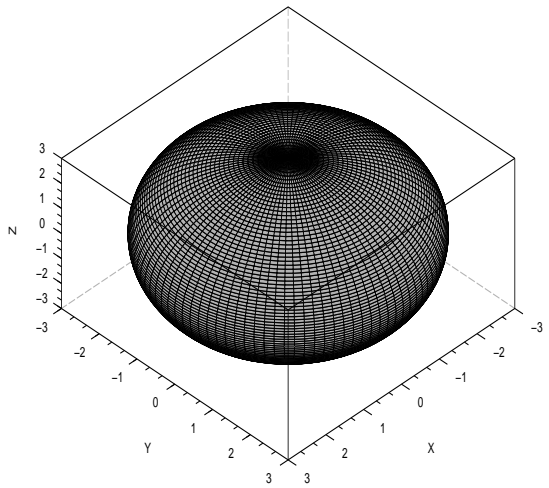

Disegnare la superficie della sfera di centro $O(0,0,0)$ e raggio $R = 3$.
    Soluzione: diamo i comandi
    –> u=linspace(0,2*%pi,100);
    –> v=linspace(0,%pi,100);
    –> x=3*sin(v)'*cos(u);
    –> y=3*sin(v)'*sin(u);
    –> z=3*cos(v)'*ones(u);
    –> plot3d2(x,y,z)

    Invece dell'ultima riga possiamo dare i comandi
    –> [xx,yy,zz]=nf3d(x,y,z);
    –> plot3d(xx,yy,zz)
    Si veda anche il comando
    –> plot3d3(x,y,z)

12.

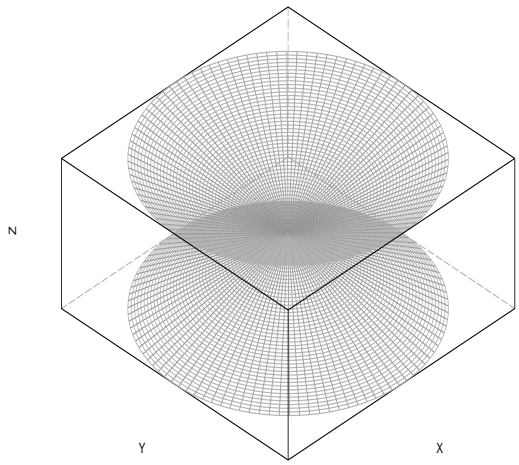

Si disegni un cono circolare retto con angolo di semiapertura $\delta = \pi/4$, facendo variare la quota nell'intervallo

$[-10, 10]$.
Soluzione: diamo i comandi

```
-> delta=%pi/4
-> u=linspace(0,2*%pi,100);
-> v=linspace(-10*tan(delta),10*tan(delta),100);
-> x=v'*cos(u);
-> y=v'*sin(u);
-> z=v'*ones(u)/tan(delta);
-> plot3d3(x,y,z)
```